ATIVIDADE 1 – 2º SEMESTRE

PONTE DO SABER

1ª e 2ª série da EJA

1-

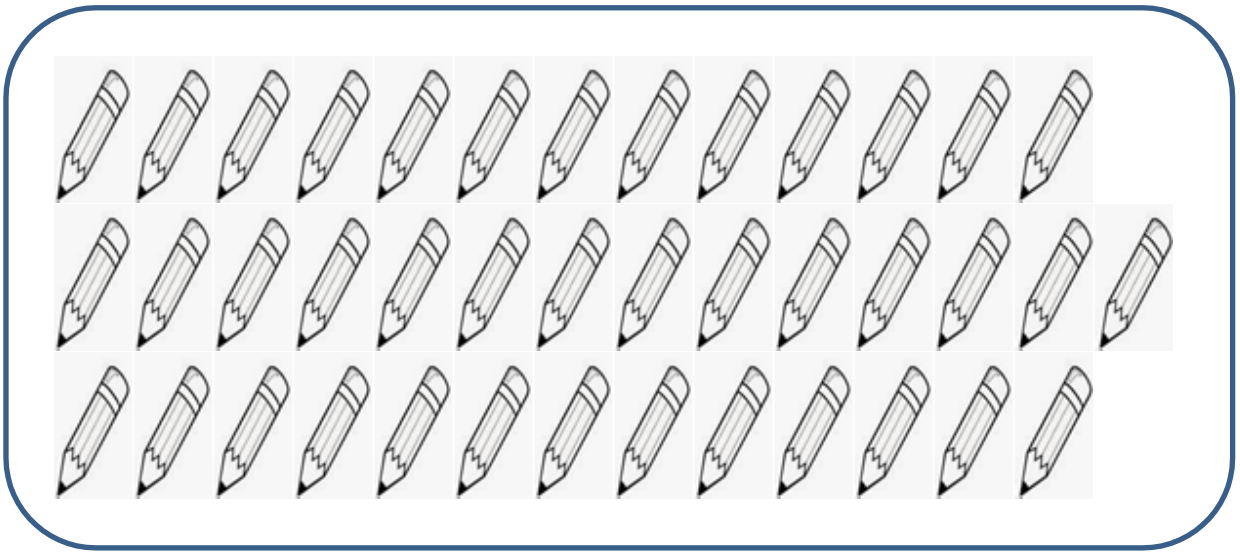

CONTE OS LÁPIS E AGRUPE-OS DE 10 EM 10. QUANTOS CONJUNTOS COM 10 UNIDADES PODEMOS FORMAR?

A) **3** B) **4** C) **6** D) **7**

OBSERVE E CONTE OS OBJETOS DOS GRUPOS ABAIXO:

A

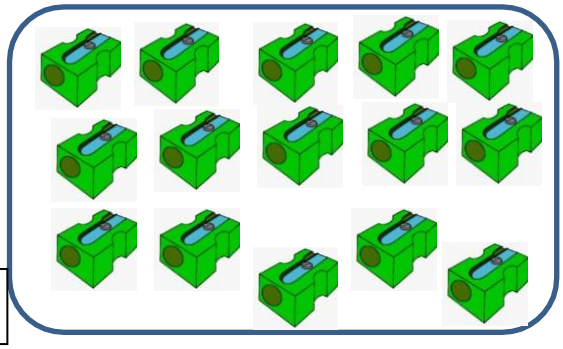

B

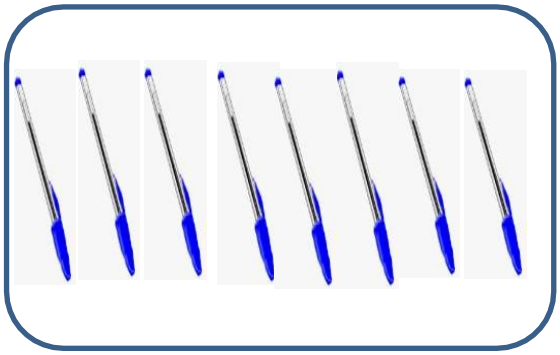

C

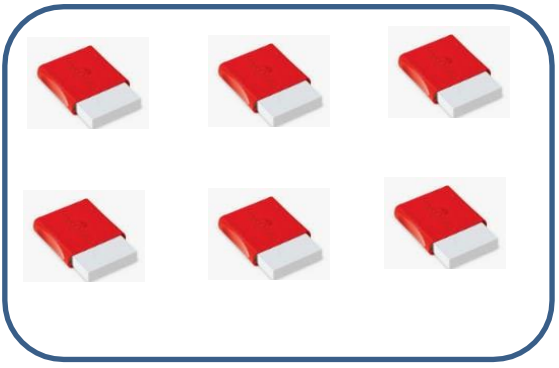

D

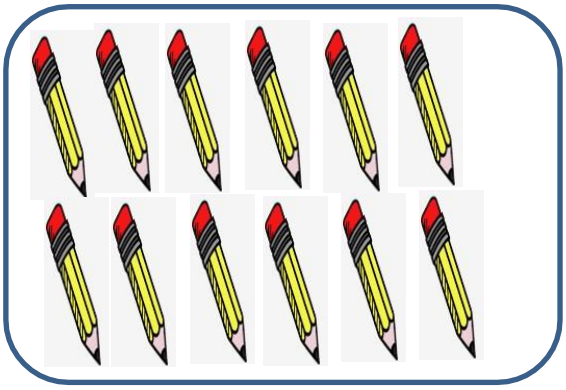

RESPONDA:

2- QUAL GRUPO POSSUI **MAIS** ELEMENTOS:

A 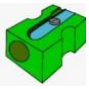

B 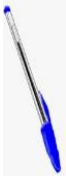

C 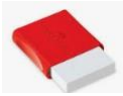

D 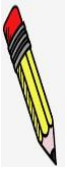

3- QUAL GRUPO POSSUI **MENOS** ELEMENTOS:

A 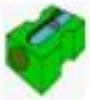

B 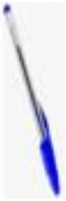

C 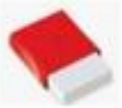

D 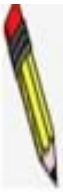

4- CONTE E ASSINALE A QUANTIDADE DE OBJETOS EM CADA CONJUNTO:

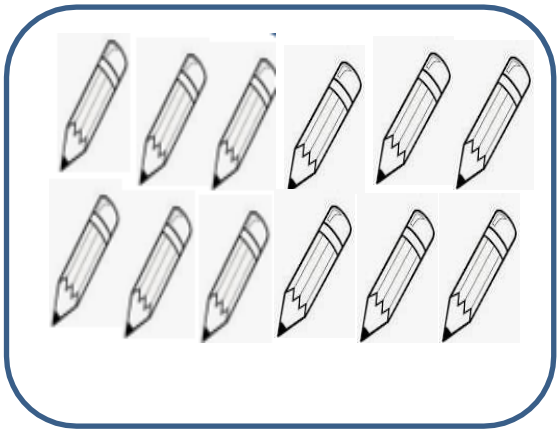

A

11	12	15

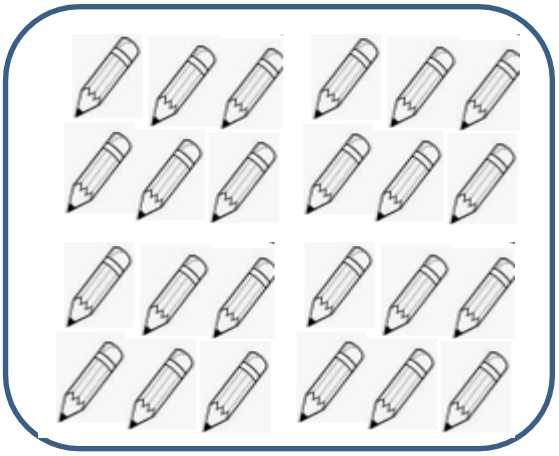

B

14	20	24